Zadanie 1

Wyznacz równanie prostej przechodzącej przez punkty $A = (-1; -4)$ i $B = (1; 3)$.

Zadanie 2

Dana jest prosta l: $y = 1\frac{2}{3}x - 3$. Wybierz równanie prostej

a) prostopadłej do prostej l;

b) równoległej do prostej l.

A. $y = \frac{3}{5}x + 2$ B. $y = \frac{5}{3}x$ C. $y = -\frac{3}{5}x + 6$ D. $y = -1\frac{2}{3}x - 1$

© 2021 Pi-stacja i Maturatornia. Dokument udostępniony na licencji Creative Commons Uznanie autorstwa 4.0 Międzynarodowe (CC BY 4.0).

Zadanie 3

Proste $y = m^2x - 3$ i $y = (2m - 1)x + m - 3$ są równoległe. A więc m jest równe

A. -1 B. 1 C. 0 D. 2

Zadanie 4

Proste $y = (m - 1)x - m$ i $y = (m + 1)x + 4$ są prostopadłe dla

A. $m = -1$ B. $m = 2$ C. $m = 1$ D. $m = 0$

© 2021 Pi-stacja i Maturatornia. Dokument udostępniony na licencji Creative Commons Uznanie autorstwa 4.0 Międzynarodowe (CC BY 4.0).

Zadanie 5

Wyznacz równanie prostej

a) prostopadłej

b) równoległej

do prostej o równaniu $y = \frac{1}{3}x - 2$ i przechodzącej przez punkt $A = (2, -3)$.

© 2021 Pi-stacja i Maturatornia. Dokument udostępniony na licencji Creative Commons Uznanie autorstwa 4.0 Międzynarodowe (CC BY 4.0).

Zadanie 6

Proste $y = 3x - 1$ i $y = x + 3$ przecinają się w punkcie

A. $A = (3; 1)$ B. $A = (-1; 3)$ C. $A = (1; 1)$ D. $A = (2; 5)$

© 2021 Pi-stacja i Maturatornia. Dokument udostępniony na licencji Creative Commons Uznanie autorstwa 4.0 Międzynarodowe (CC BY 4.0).

Zadanie 7

Środkiem odcinka o końcach $A = (-6; 7)$ i $B = (2; 3)$ jest punkt

A. $S = (-2; 5)$ B. $S = (-4; 5)$ C. $S = (0; 6)$ D. $S = (-4; 10)$

Zadanie 8

Punkt $N = (-12; 18)$ jest środkiem odcinka PT, gdzie $P = (1,5)$. Punkt T ma współrzędne

A. $(-5,5; 11,5)$ B. $(-25; 31)$ C. $(14; -8)$ D. $(14; 8)$

© 2021 Pi-stacja i Maturatornia. Dokument udostępniony na licencji Creative Commons Uznanie autorstwa 4.0 Międzynarodowe (CC BY 4.0).

Zadanie 9

Odcinek o końcach $A = (-2; 6)$ i $B = (4; 8)$ ma długość

A. $2\sqrt{2}$ B. 2 C. 6 D. $2\sqrt{10}$

Zadanie 10

Punkty $A = (1; 1)$ i $B = (2,4)$ są wierzchołkami trójkąta równobocznego ABC. Pole tego trójkąta jest równe

A. 10 B. $5\sqrt{3}$ C. $\frac{5\sqrt{3}}{2}$ D. $\frac{\sqrt{30}}{4}$

© 2021 Pi-stacja i Maturatornia. Dokument udostępniony na licencji Creative Commons Uznanie autorstwa 4.0 Międzynarodowe (CC BY 4.0).

Zadanie 11

Podaj współrzędne punktu $A = (-2; 5)$ w symetrii

a) względem osi OX;

b) względem osi OY;

c) względem początku układu współrzędnych.

Zadanie 12

Prosta k jest obrazem prostej $l: y = -x + 2$ w symetrii względem osi OY. Równaniem prostej k jest

A. $y = x - 2$ B. $y = x + 2$ C. $y = -x - 2$ D. $y = -2x + 2$

© 2021 Pi-stacja i Maturatornia. Dokument udostępniony na licencji Creative Commons Uznanie autorstwa 4.0 Międzynarodowe (CC BY 4.0).

Zadanie 13

Wyznacz równanie symetralnej odcinka o końcach w punktach $A = (2; 3)$ i $B = (6; -5)$.

© 2021 Pi-stacja i Maturatornia. Dokument udostępniony na licencji Creative Commons Uznanie autorstwa 4.0 Międzynarodowe (CC BY 4.0).

Zadanie 14

Dany jest trójkąt ABC. Dwa jego wierzchołki mają współrzędne: $A = (2; -4)$ i $B = (4; 2)$ a wierzchołek C jest obrazem środka odcinka AB w symetrii względem osi OY. Wyznacz równanie prostej zawierającej wysokość tego trójkąta poprowadzoną z wierzchołka A.

© 2021 Pi-stacja i Maturatornia. Dokument udostępniony na licencji Creative Commons Uznanie autorstwa 4.0 Międzynarodowe (CC BY 4.0).

Zadanie 15

Punkty $A = (-4; 0)$ i $B = (-3; 7)$ są sąsiednimi wierzchołkami rombu $ABCD$. Dłuższa przekątna rombu zawiera się w prostej BD o równaniu $y = -3x - 2$. Oblicz pole tego rombu.

© 2021 Pi-stacja i Maturatornia. Dokument udostępniony na licencji Creative Commons Uznanie autorstwa 4.0 Międzynarodowe (CC BY 4.0).

Sprawdź się!

Zadanie 1

Proste $y = \frac{2}{m+1}x + 3m$ i $y = \frac{3}{m-4}x + 1$ są równoległe dla

A. $m = -11$ B. $m = 2$ C. $m = 1$ D. $m = -1$

Zadanie 2

Dane są punkty $A = (-5; 2)$ i $B = (3; 4)$. Punkt B' jest obrazem punktu B w symetrii względem początku układu współrzędnych i jednocześnie środkiem odcinka AC. Znajdź współrzędne punktu C.

© 2021 Pi-stacja i Maturatornia. Dokument udostępniony na licencji Creative Commons Uznanie autorstwa 4.0 Międzynarodowe (CC BY 4.0).

Zadanie 3

Dany jest trójkąt o wierzchołkach $A = (-4; -4)$, $B = (-3; 2)$ i $C = (5; 4)$. Z punktu B poprowadzono wysokość trójkąta ABC, która przecięła bok AC w punkcie D. Znajdź współrzędne punktu D.

© 2021 Pi-stacja i Maturatornia. Dokument udostępniony na licencji Creative Commons Uznanie autorstwa 4.0 Międzynarodowe (CC BY 4.0).